







Jakimi monetami zapłacisz za produkty?
Narysuj monety i napisz ich wartość.



 3 zł	
 5 zł	
 10 zł	
 7 zł	
 8 zł	
 12 zł	

Zapłać za lody na pięć różnych sposobów.

Empty rounded rectangular box for writing a payment method.

Empty rounded rectangular box for writing a payment method.

Empty rounded rectangular box for writing a payment method.



Empty rounded rectangular box for writing a payment method.

Empty rounded rectangular box for writing a payment method.